МАТЕМАТИКА

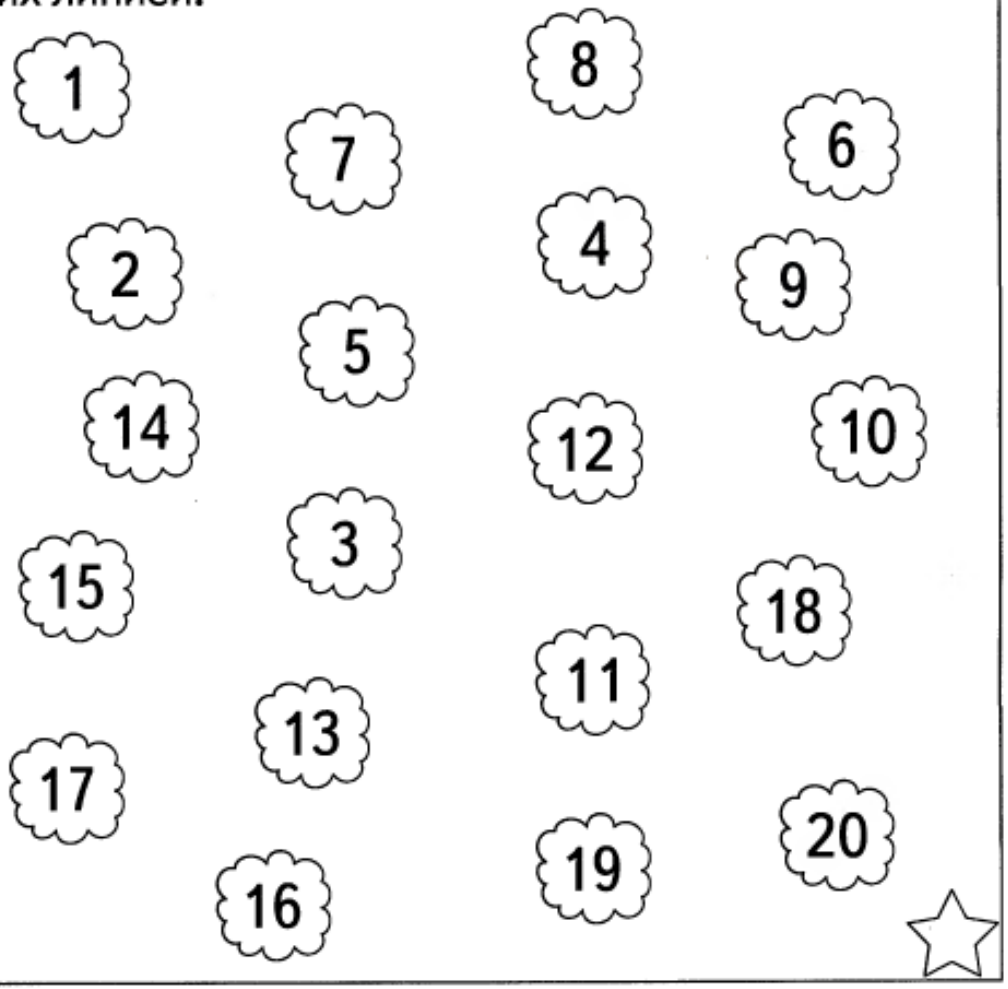

Найди по порядку все числа от 1 до 20. Соедини их линией.

МАТЕМАТИКА

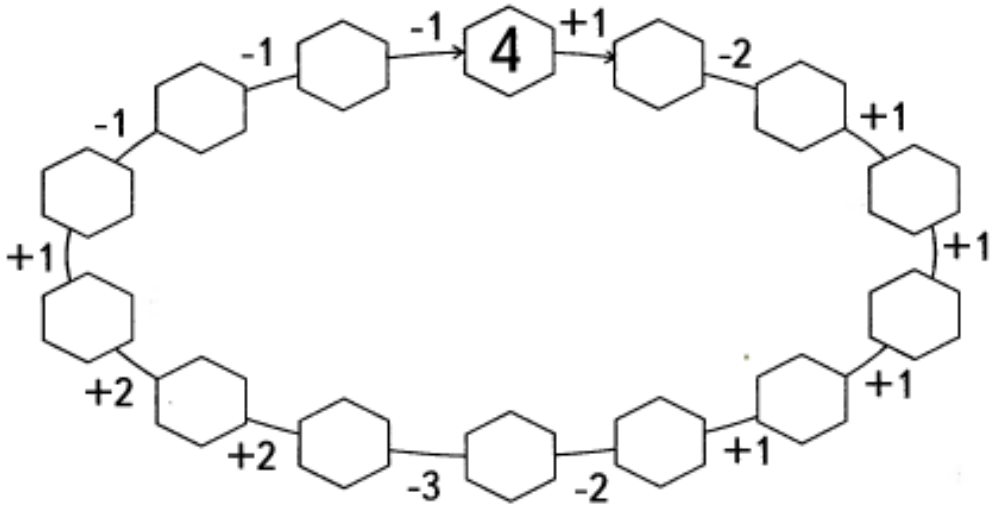

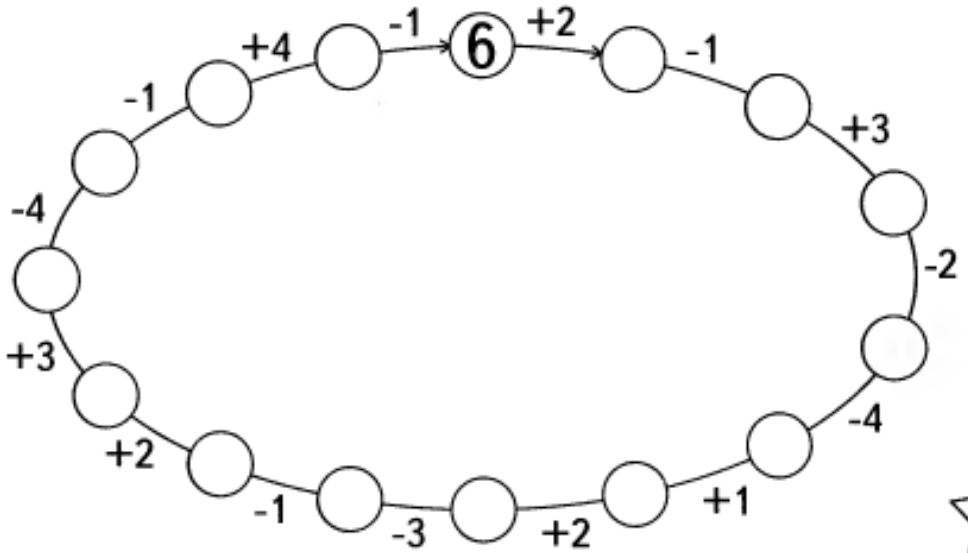

Заверши числовую цепочку.

МАТЕМАТИКА

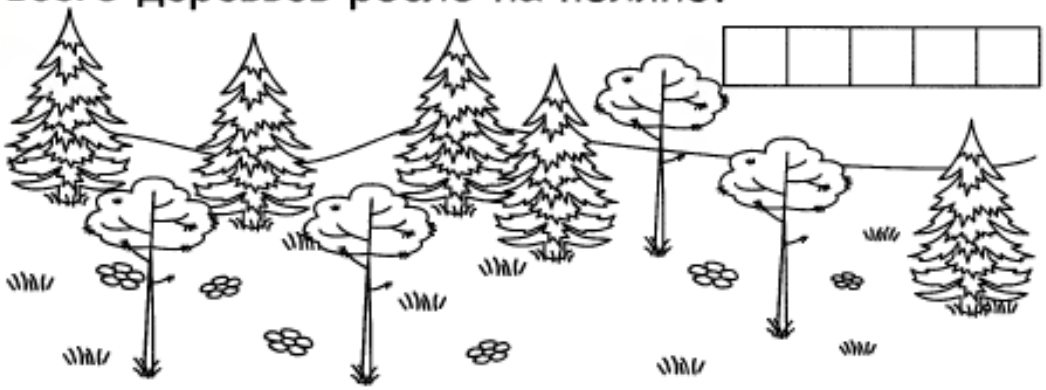

Реши задачи и запиши решения. На поляне росли пять ёлок и четыре сосны. Сколько всего деревьев росло на поляне?

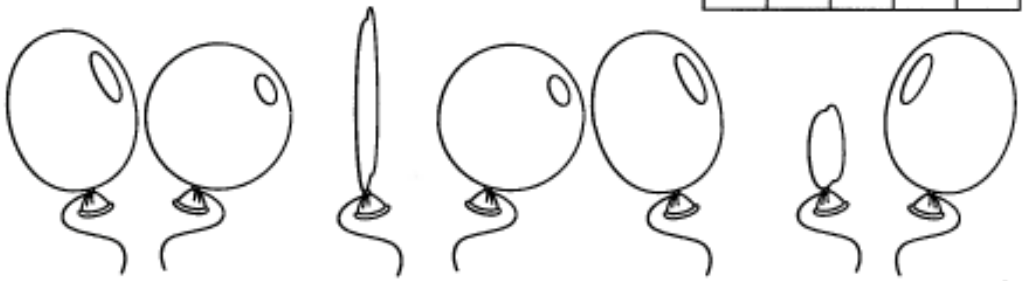

На празднике надули семь шариков. Два из них лопнули. Сколько целых шариков осталось?

МАТЕМАТИКА

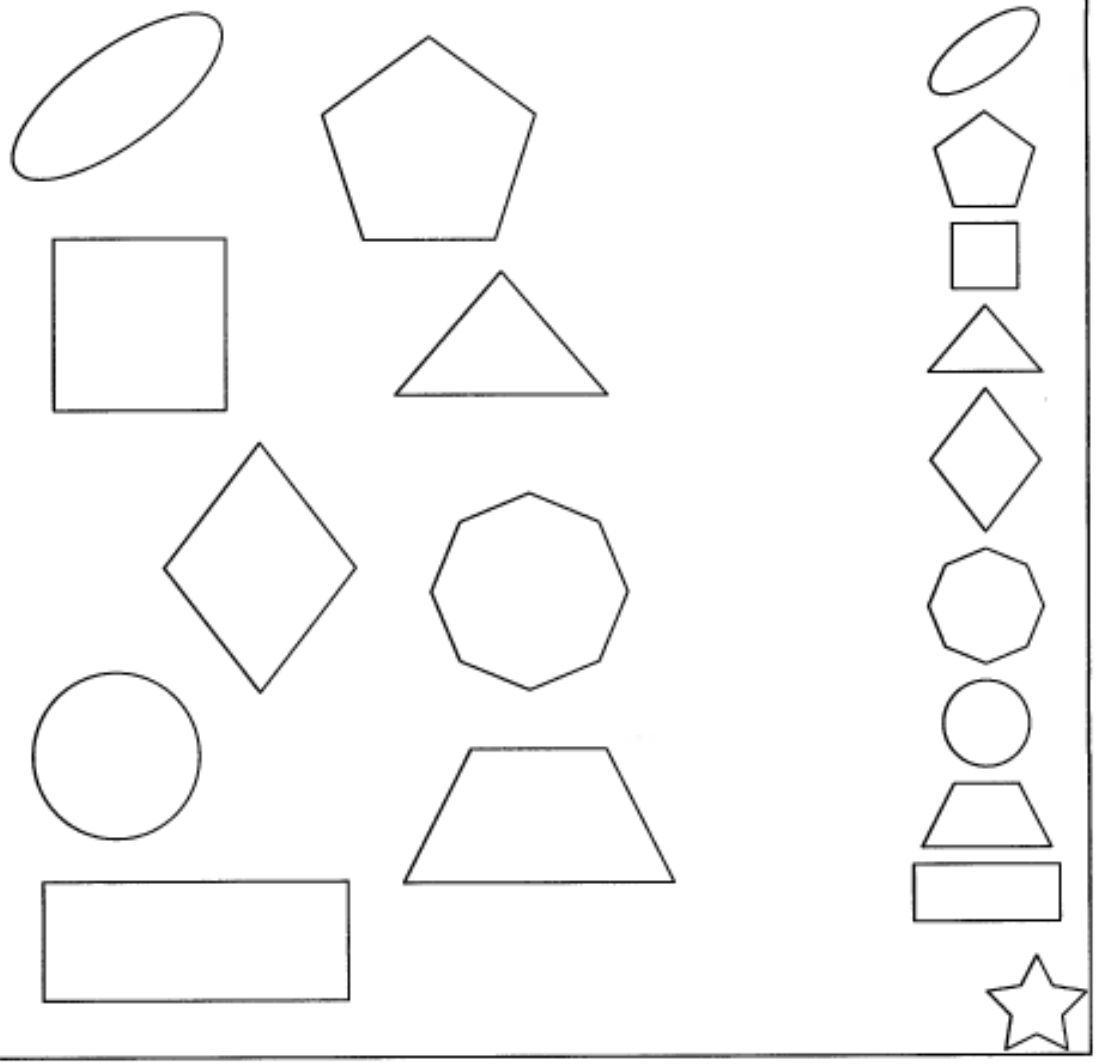

Назови все геометрические фигуры. Соедини большую фигуру с подходящей к ней маленькой.

Диагностика элементарных математических представлений

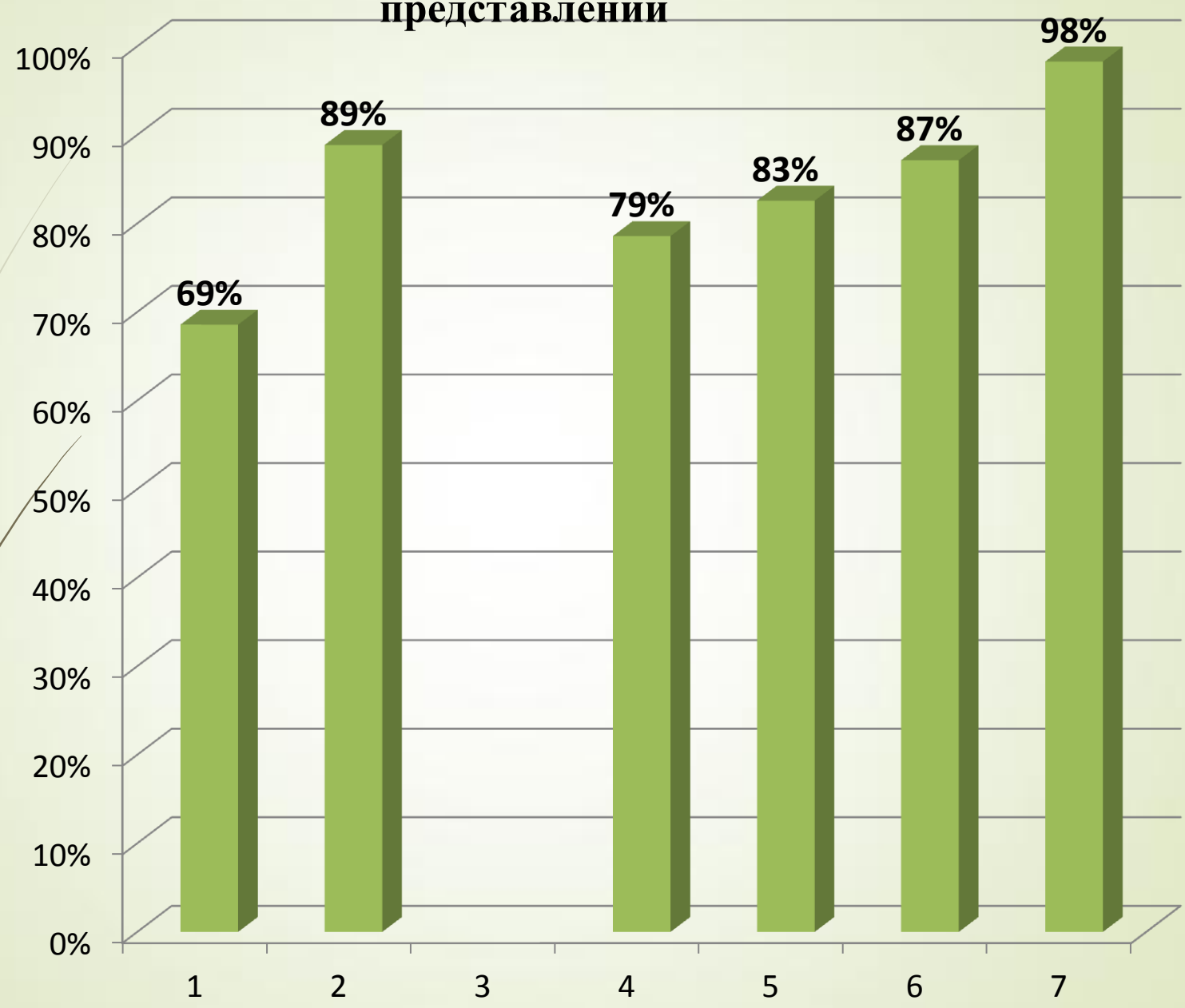

ГРАМОТА

Где находится звук [Р] в словах (в начале, в середине, в конце). Раскрась под картинкой нужный кружочек.

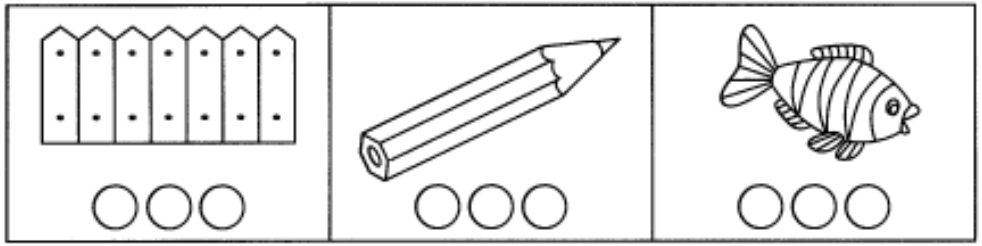

Определи место звука [Л] в словах

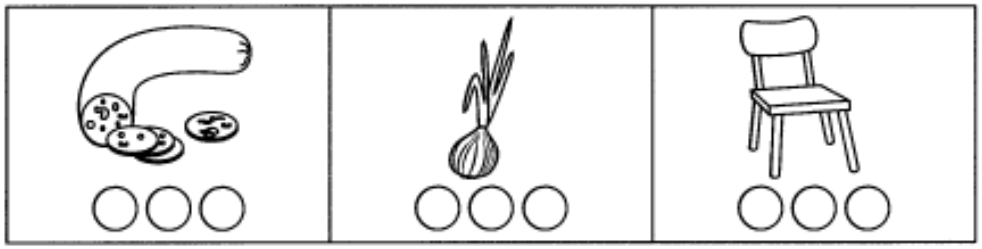

Определи место звука [М] в словах.

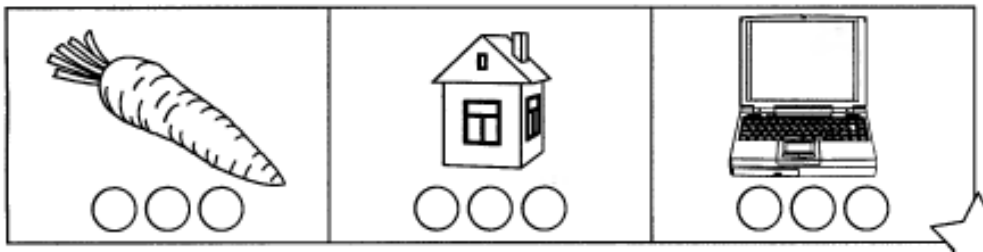

ГРАМОТА

Отметь значком "ударение" ударный гласный звук в каждом слове.

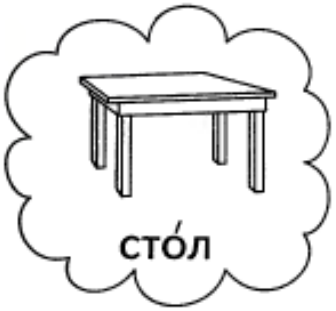

сто́л

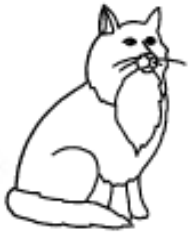

кот

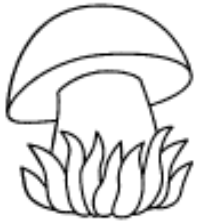

гриб

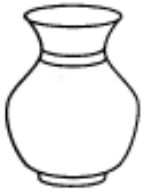

ваза

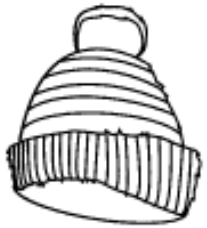

шапка

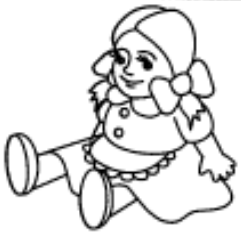

кукла

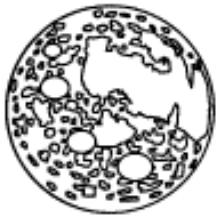

луна

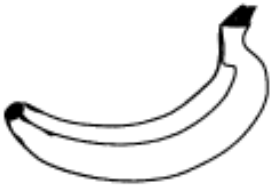

банан

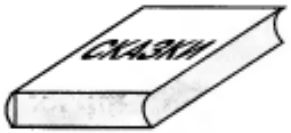

книга

ГРАМОТА

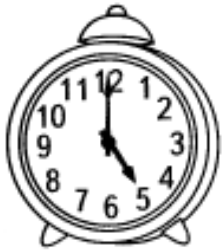

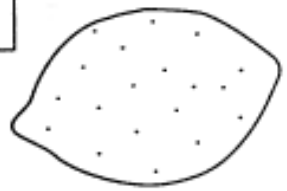

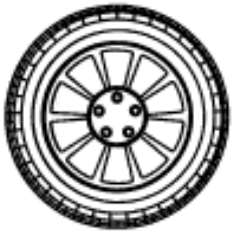

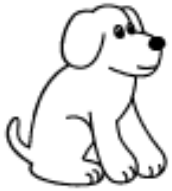

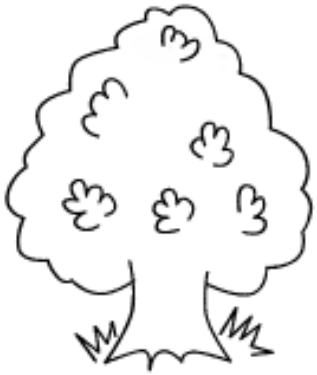

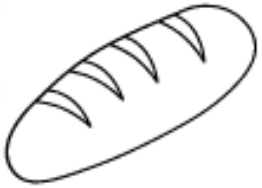

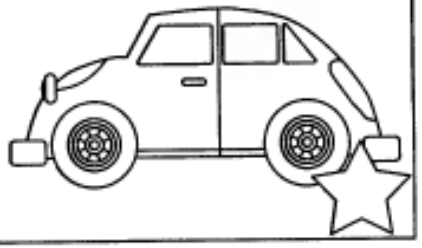

С каких слогов начинаются названия этих картинок. Соедини картинку с подходящим к ней слогом.

ЛИ БА МА ЧА

ДЕ СО КО

ГРАМОТА

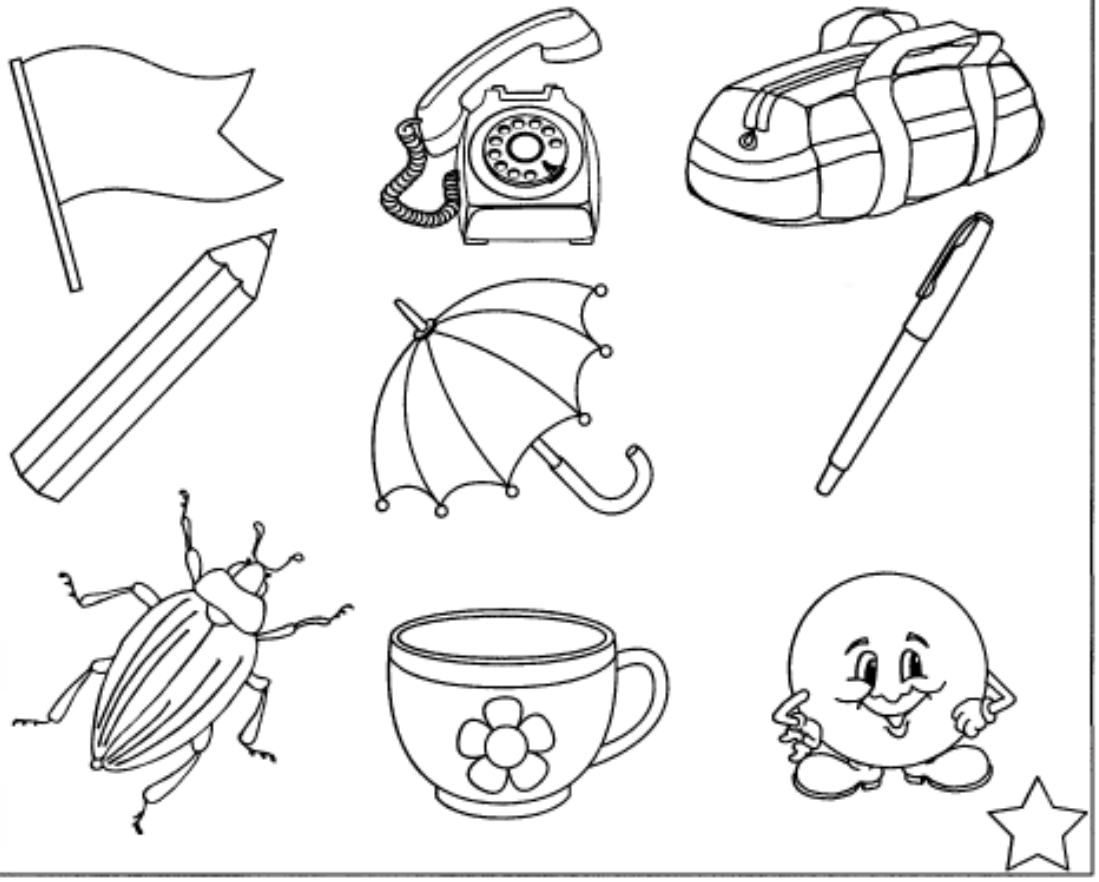

Раздели слова на слоги. Соедини картинку с подходящей схемой.

1 слог | 2 слога | 3 слога

Диагностика речевого развития, фонематического слуха, грамматического строя и готовности к звукобуквенному анализу

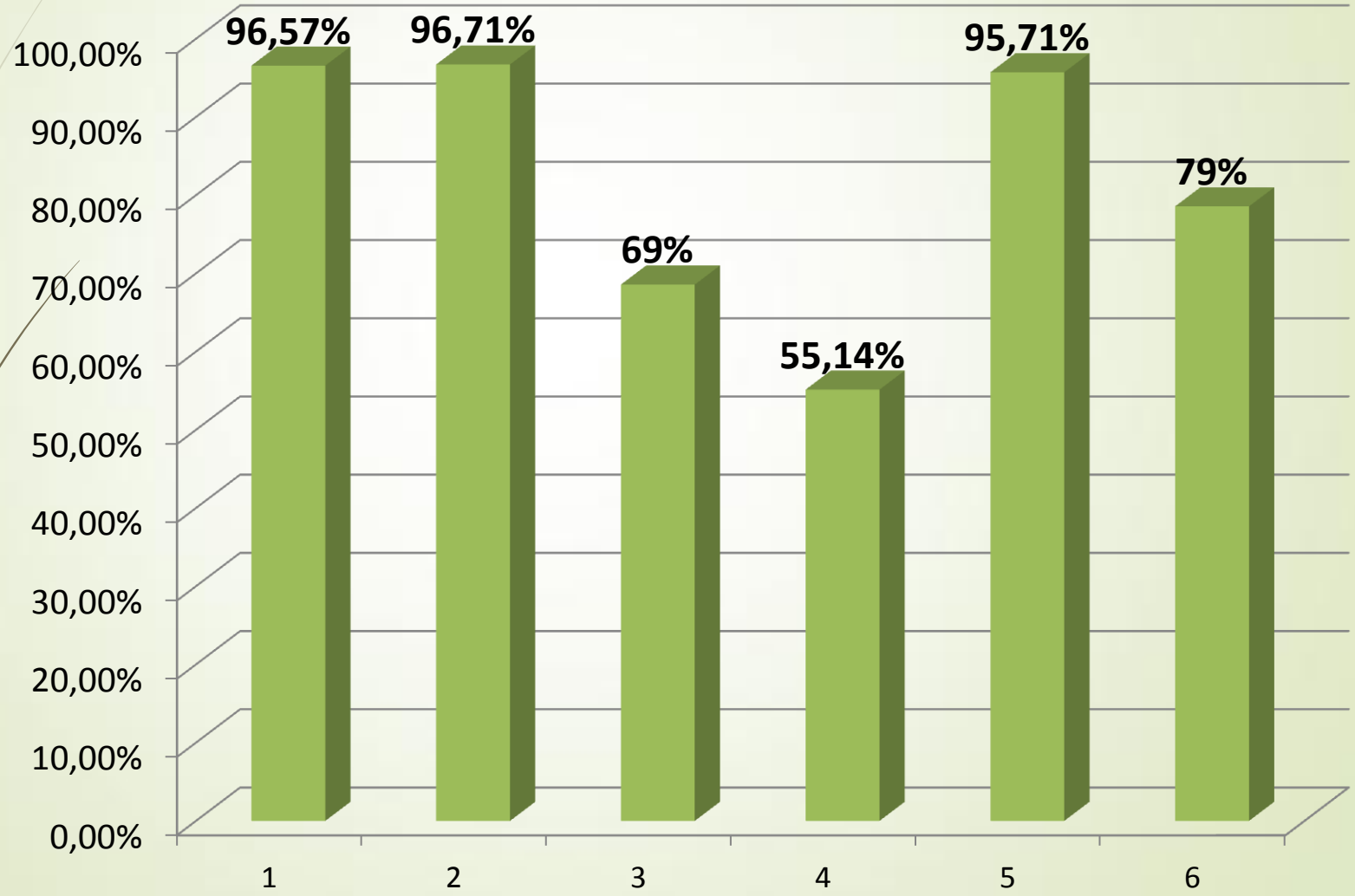